ぷりんとちゃん

【見つけて数えて】

年　月　日

イラスト01

名前

No.003

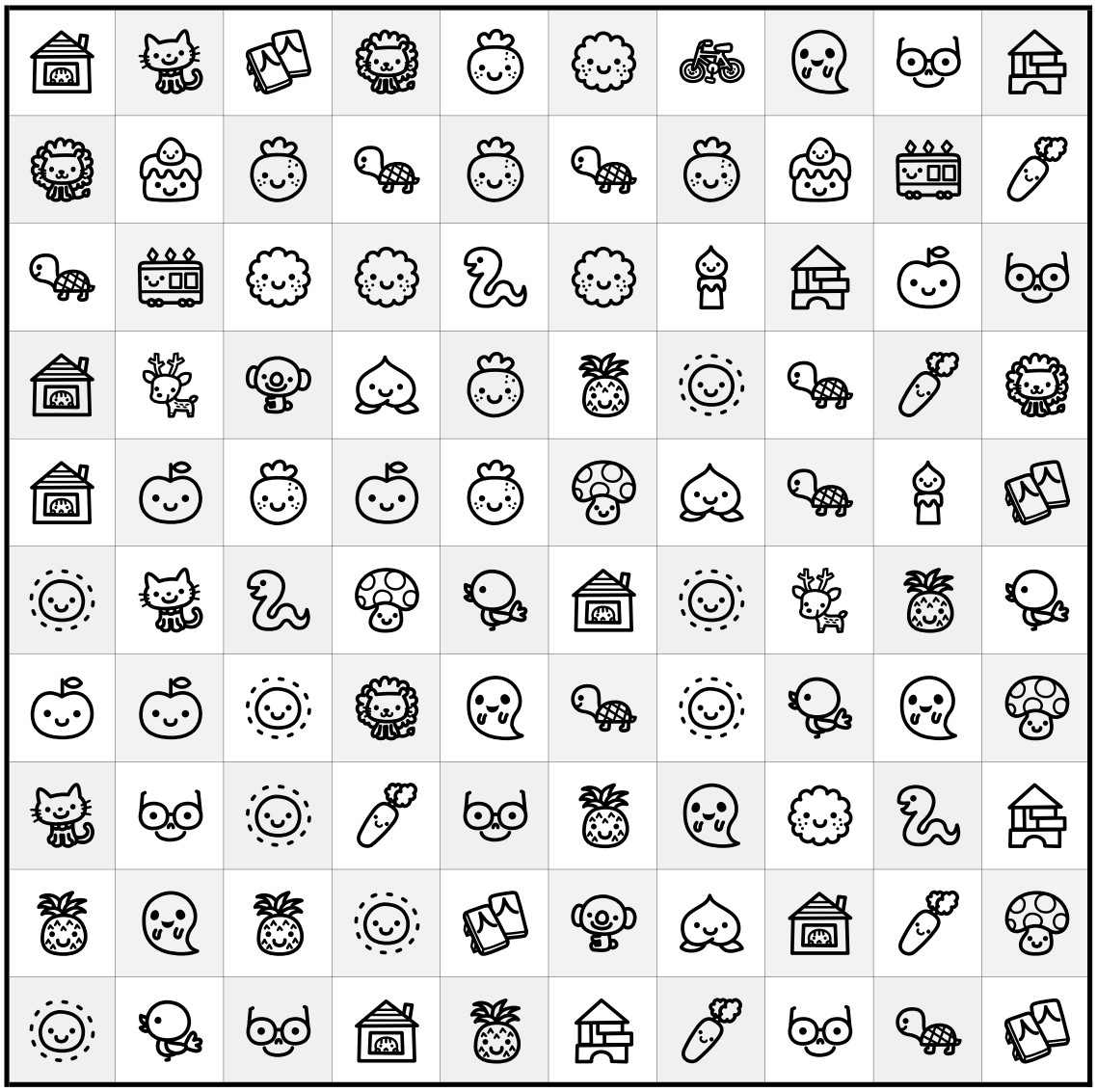

★次のイラストが下の表の中にそれぞれいくつあるか数えて答えましょう

（※一つもない場合は0と答えましょう）

分　秒

点

個	個	個	個	個

このプリントは、ぷりんとちゃん【https://printchan.com】より無料でダウンロードできます

ぷりんとちゃん

【見つけて数えて】

年　　月　　日

イラスト01

名前

No.003

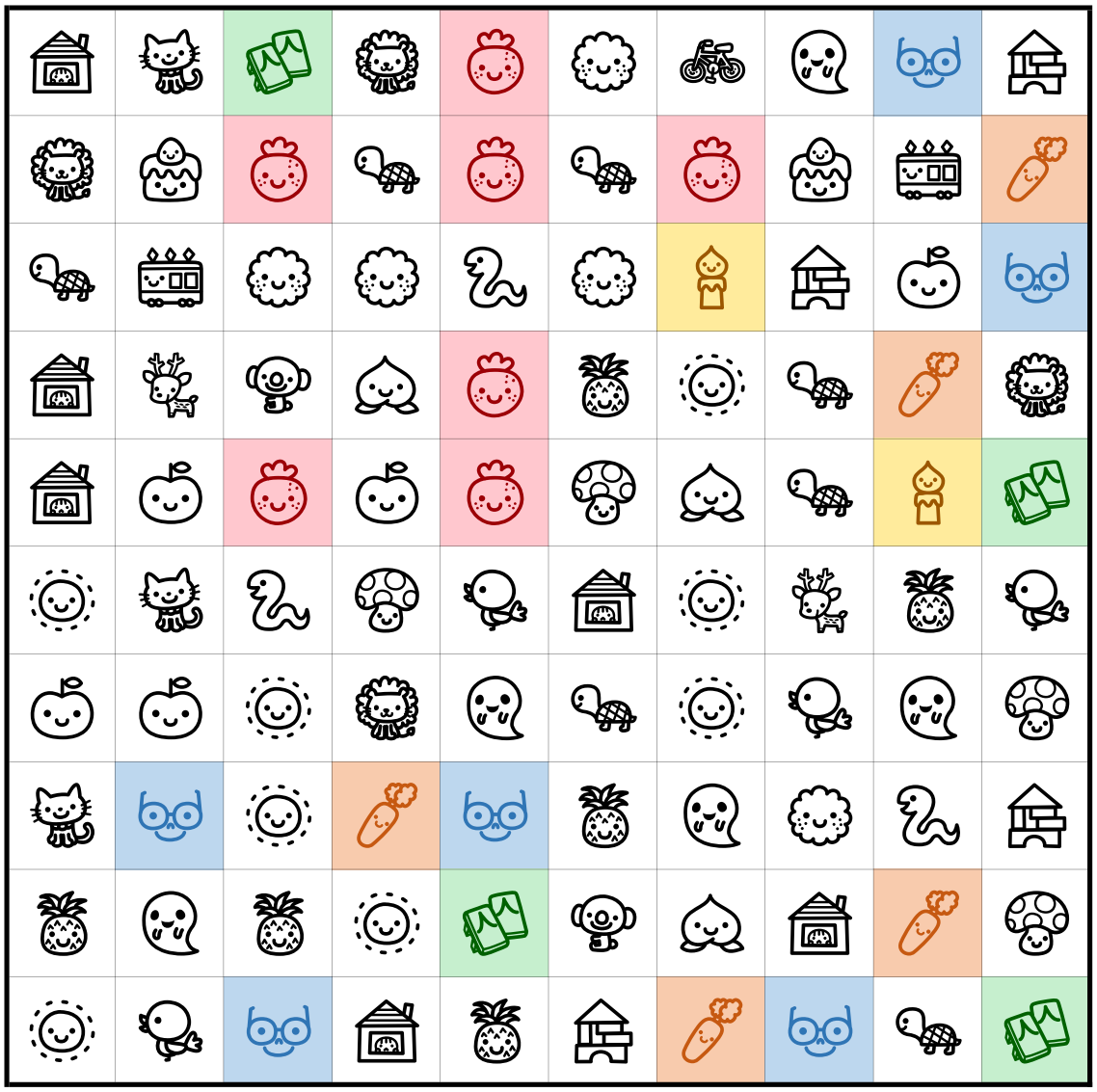

★次のイラストが下の表の中にそれぞれいくつあるか数えましょう

（※一つもない場合は0と答えましょう）

分　　秒

点

7 個	2 個	4 個	6 個	5 個

このプリントは、ぷりんとちゃん【https://printchan.com】より無料でダウンロードできます